Adı : .....
Soyadı: .....

2. Sınıf
Matematik

Geometrik Şekiller-4

Aşağıdaki şekillerde bulunan geometrik şekillerin üzerini çiziniz.

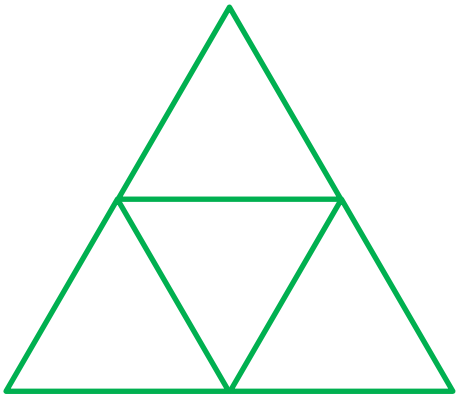

.....tane üçgen vardır.

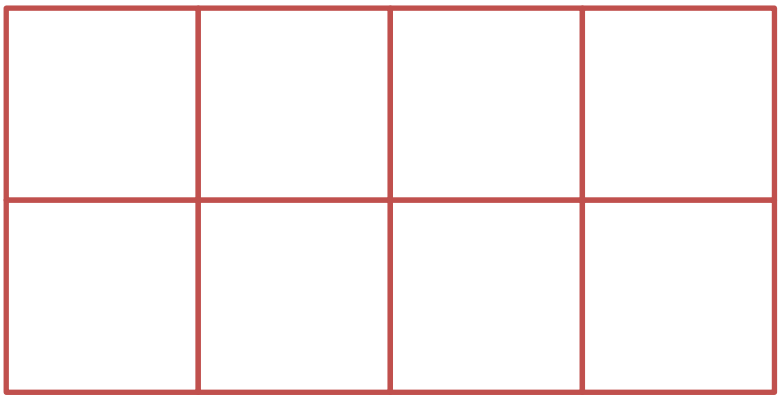

.....tane kare vardır.

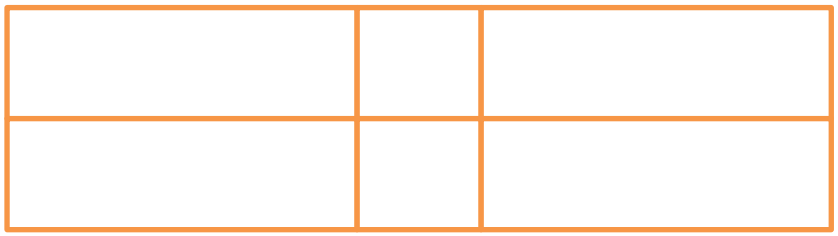

.....tane dikdörtgen vardır

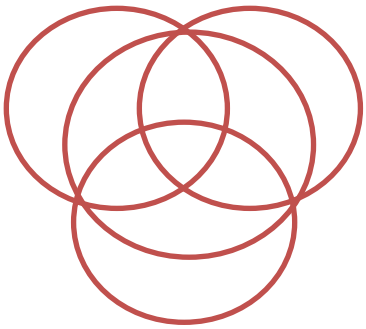

.....tane çember vardır .

Aşağıdaki şekillerin isimlerini ve farklılıklarını yazınız.

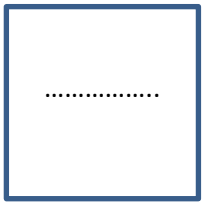

.....

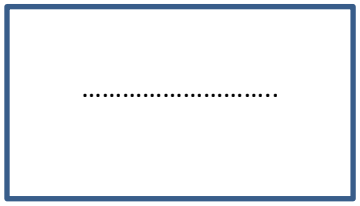

.....

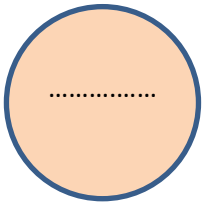

.....

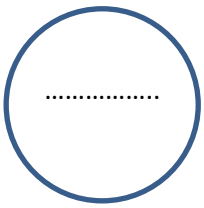

.....

Kare: .....

Dikdörtgen: .....

Daire: .....

Çember: .....

Adı : .....
Soyadı: .....

2. Sınıf
Matematik

Geometrik Şekiller-4

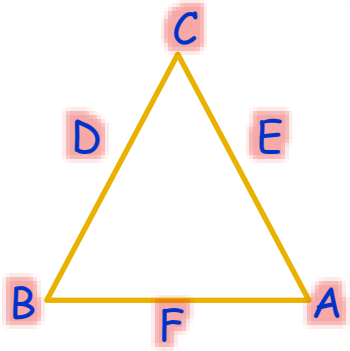

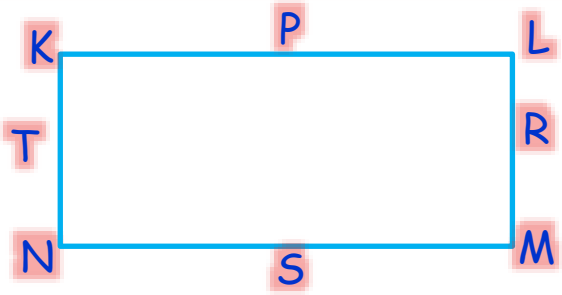

Aşağıdaki şekillerin köşelerinde ve kenarlarında bulunan harfleri yazalım.

Köşelerinde:.....

Kenarlarında:.....

Köşelerinde:.....

Kenarlarında:.....

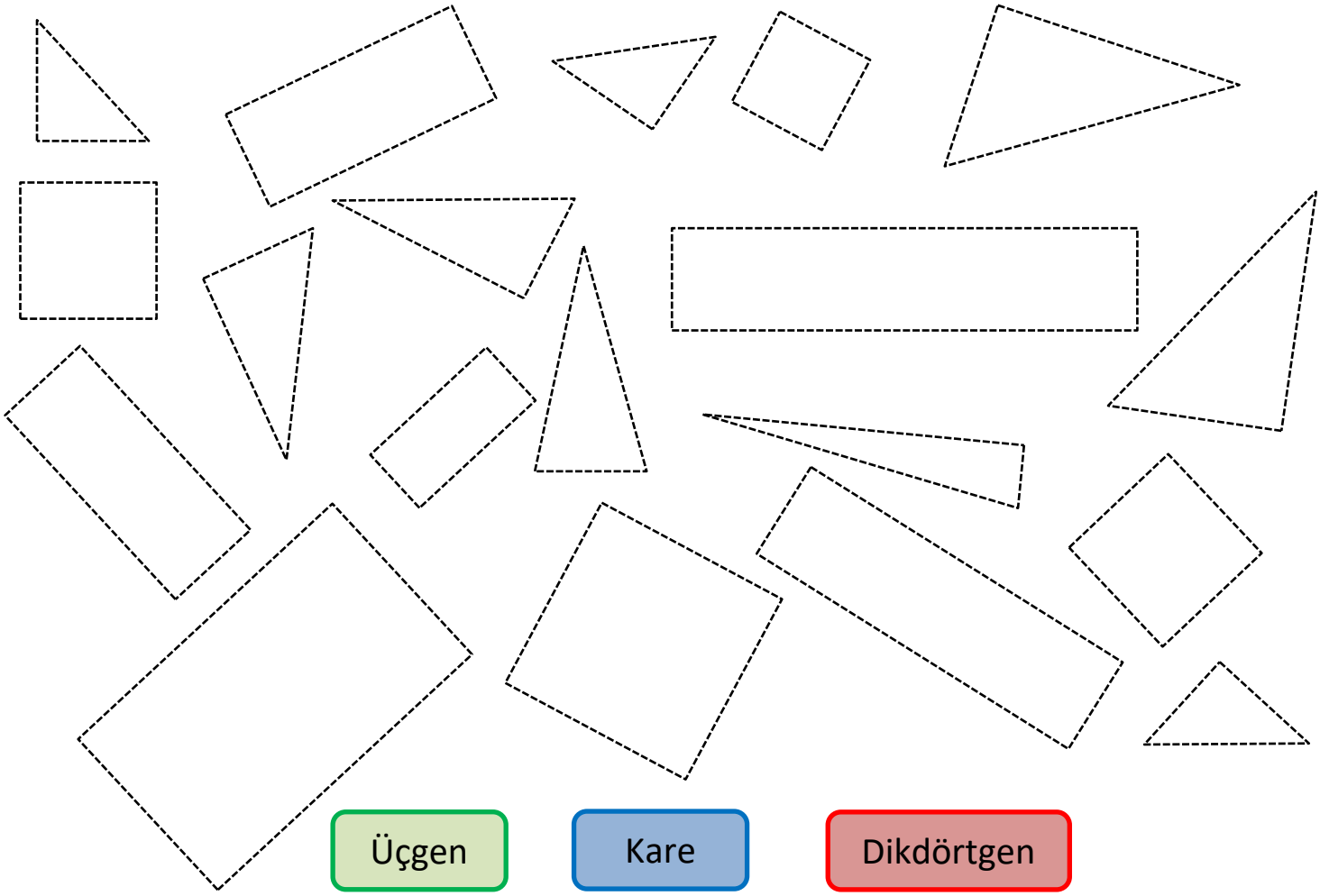

Aşağıdaki şekillerin kenarlarını verilen renge göre çiziniz.

Üçgen

Kare

Dikdörtgen

COPYRIGHT

Mustafa Kabul